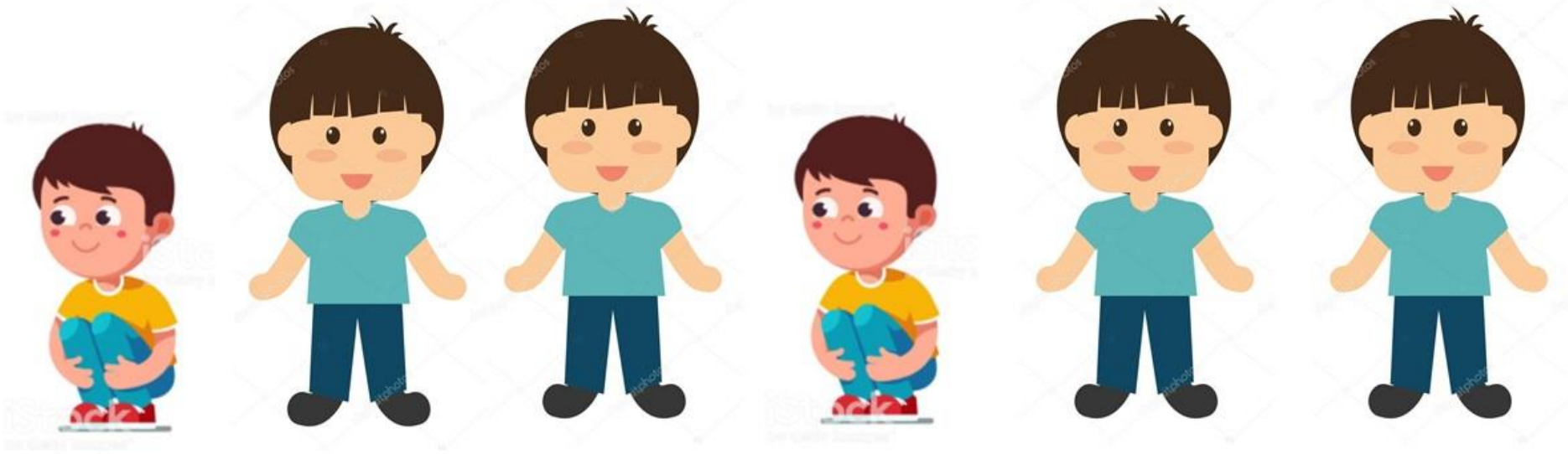

Organizar uma fila obedecendo a sequência:

Continuar a sequência no caderno:

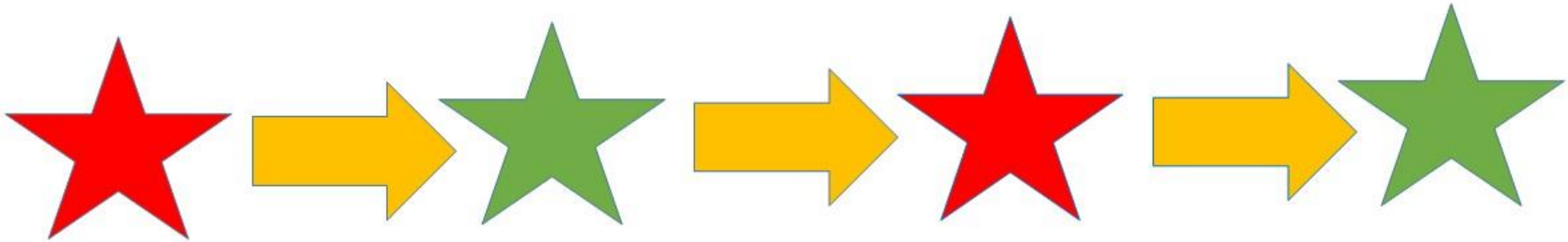

Continuar a sequência no papel ou na classe, com o uso de material concreto:

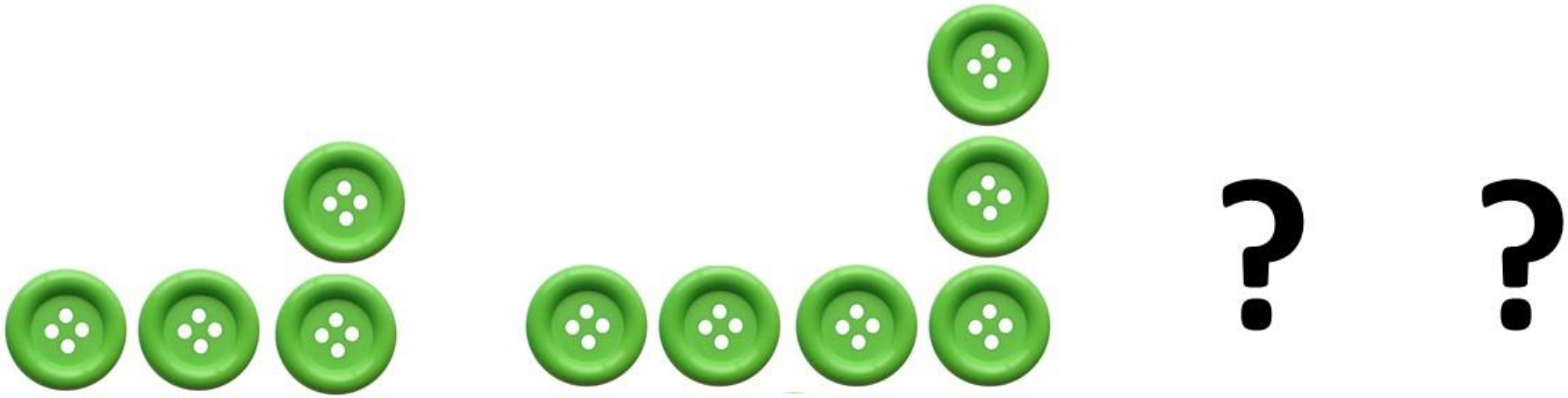

Continuar a sequência no papel quadriculado:

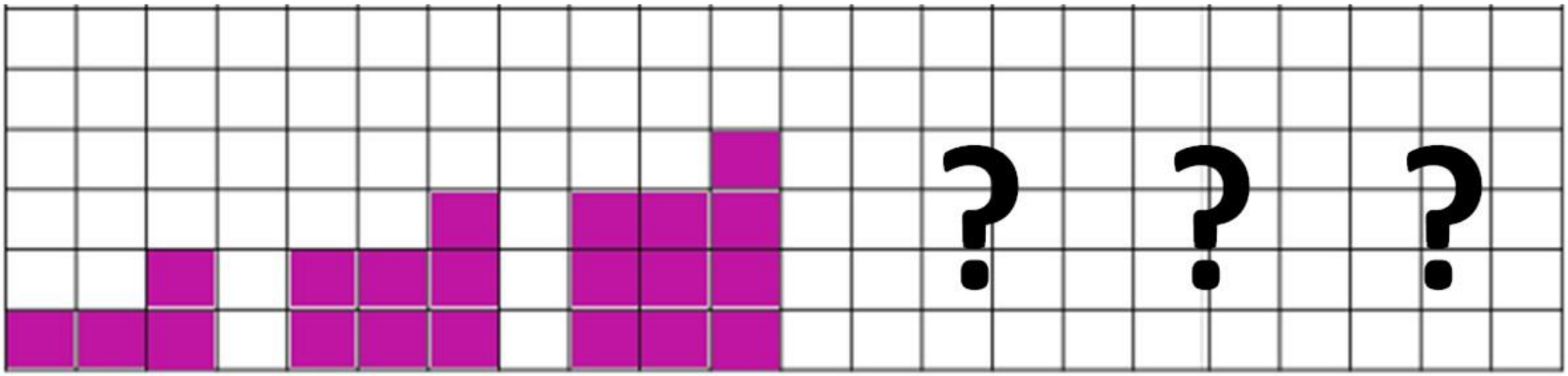

Imagine que esta sequência seja repetida várias vezes. Faça um esquema com letras para determinar o elemento que ficará na 14ª posição. Qual elemento ficará na 19ª posição?

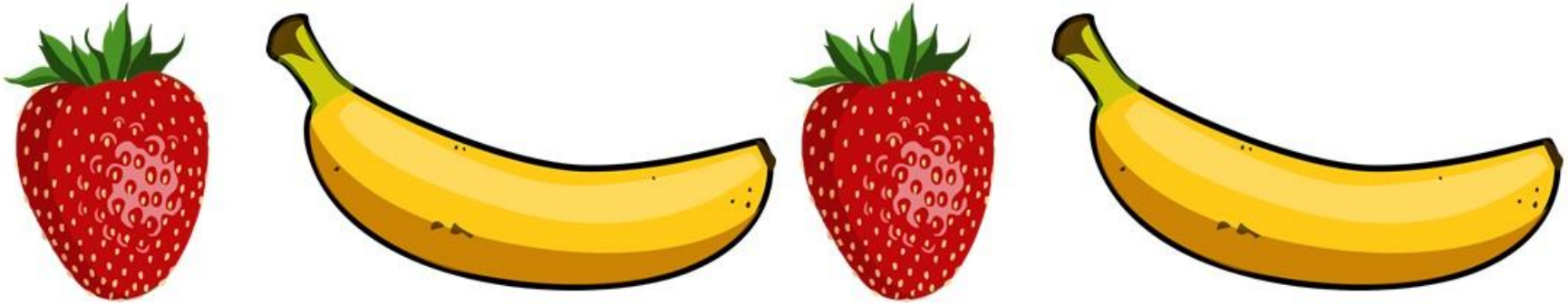

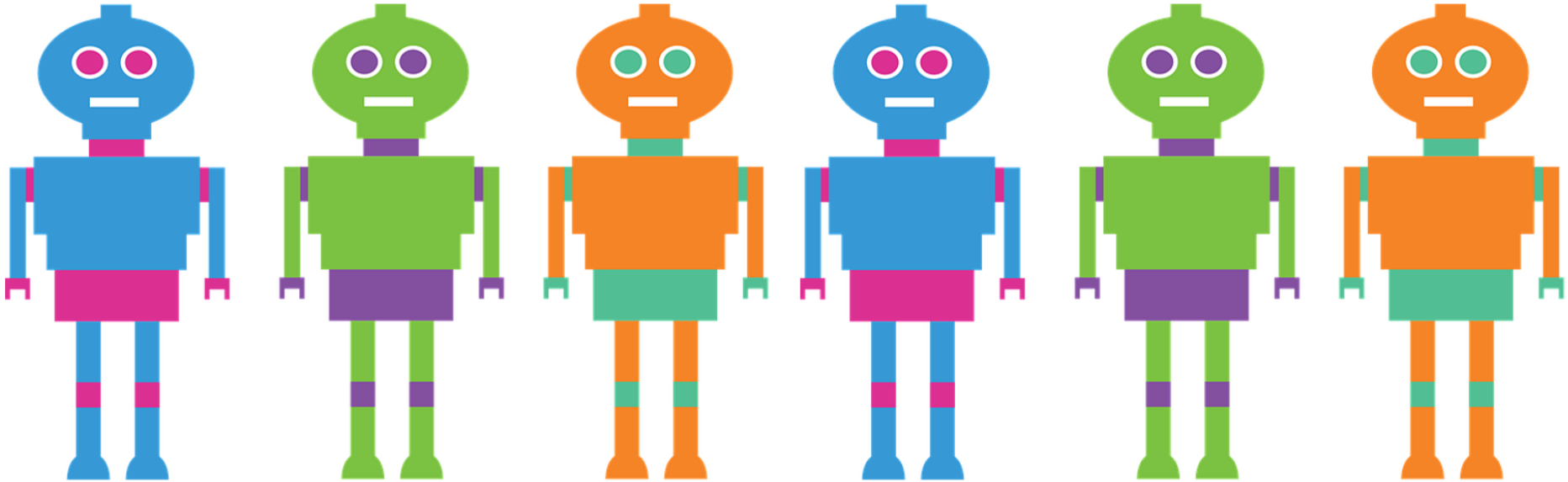

Faça um esquema para descobrir:
Quem seria o 7º elemento da sequência?
Quem seria o 10º elemento da sequência?
Quem seria o 14º elemento da sequência?

Continue a sequência até o 10º termo. Qual é a regra?

2 3 5 8 12

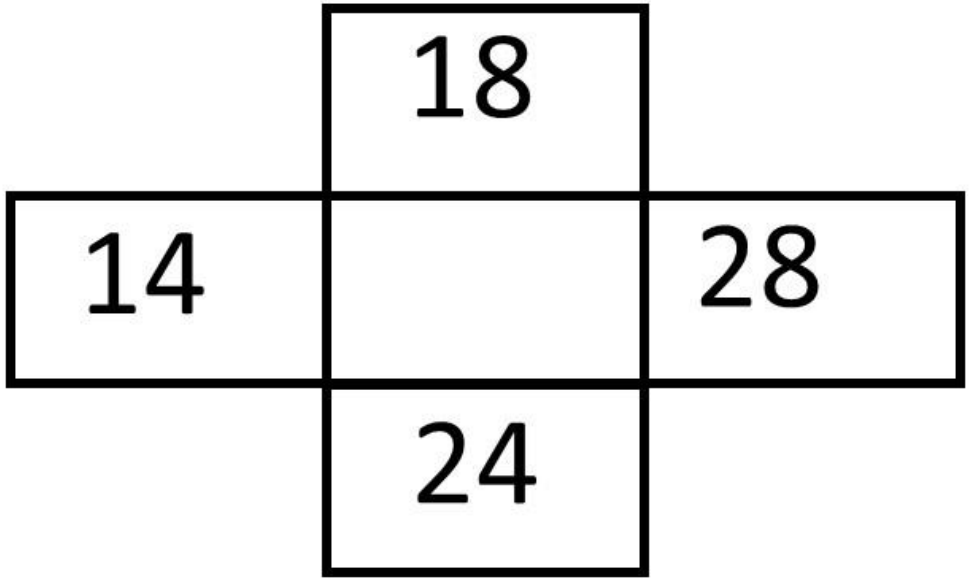

Qual é o número que está faltando?